# SIMETRIJA V NARAVI

Metulj je le na videz simetričen.

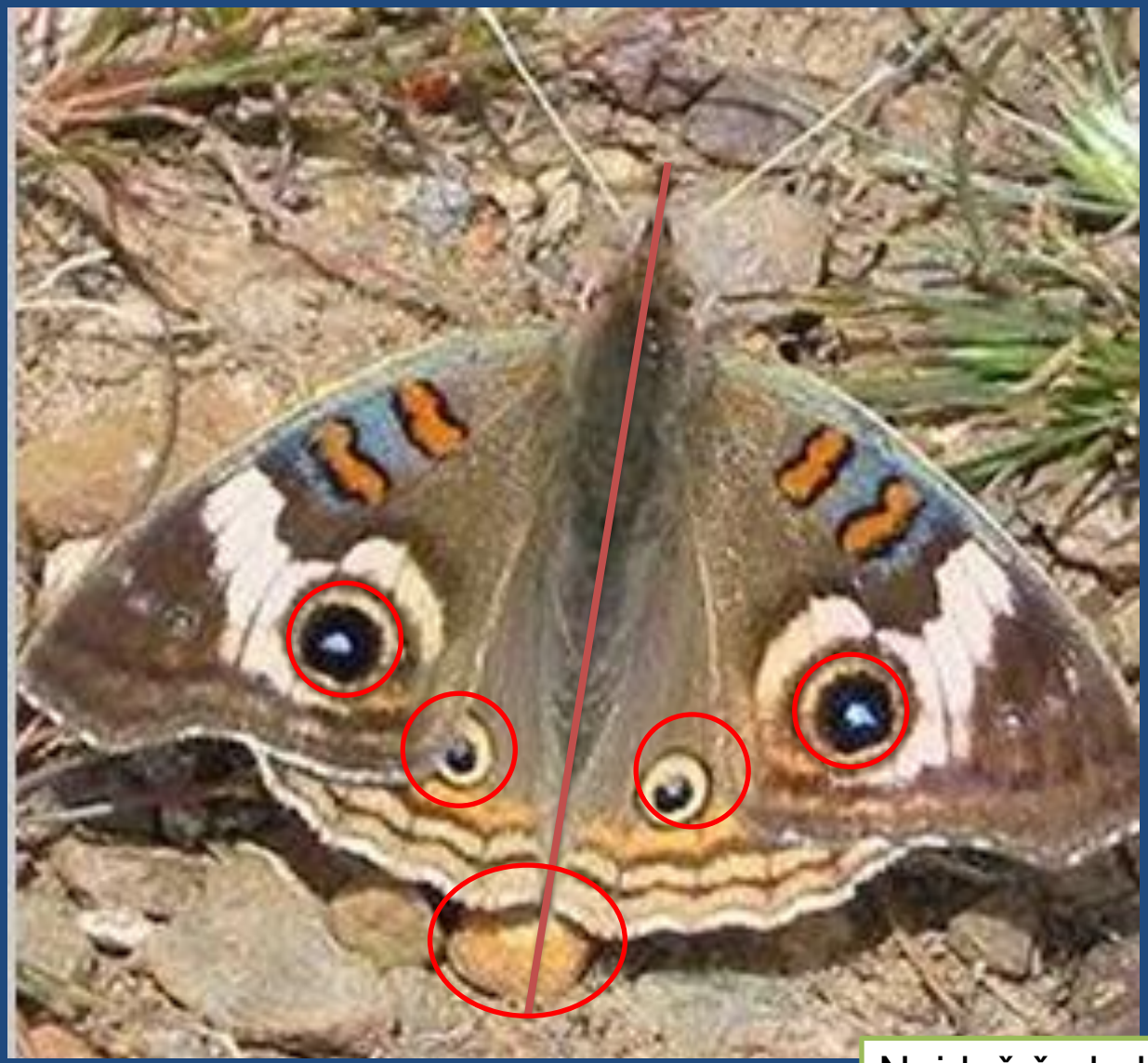

Najdeš razlike med obema polovicama?

Najdeš še kakšno razliko?

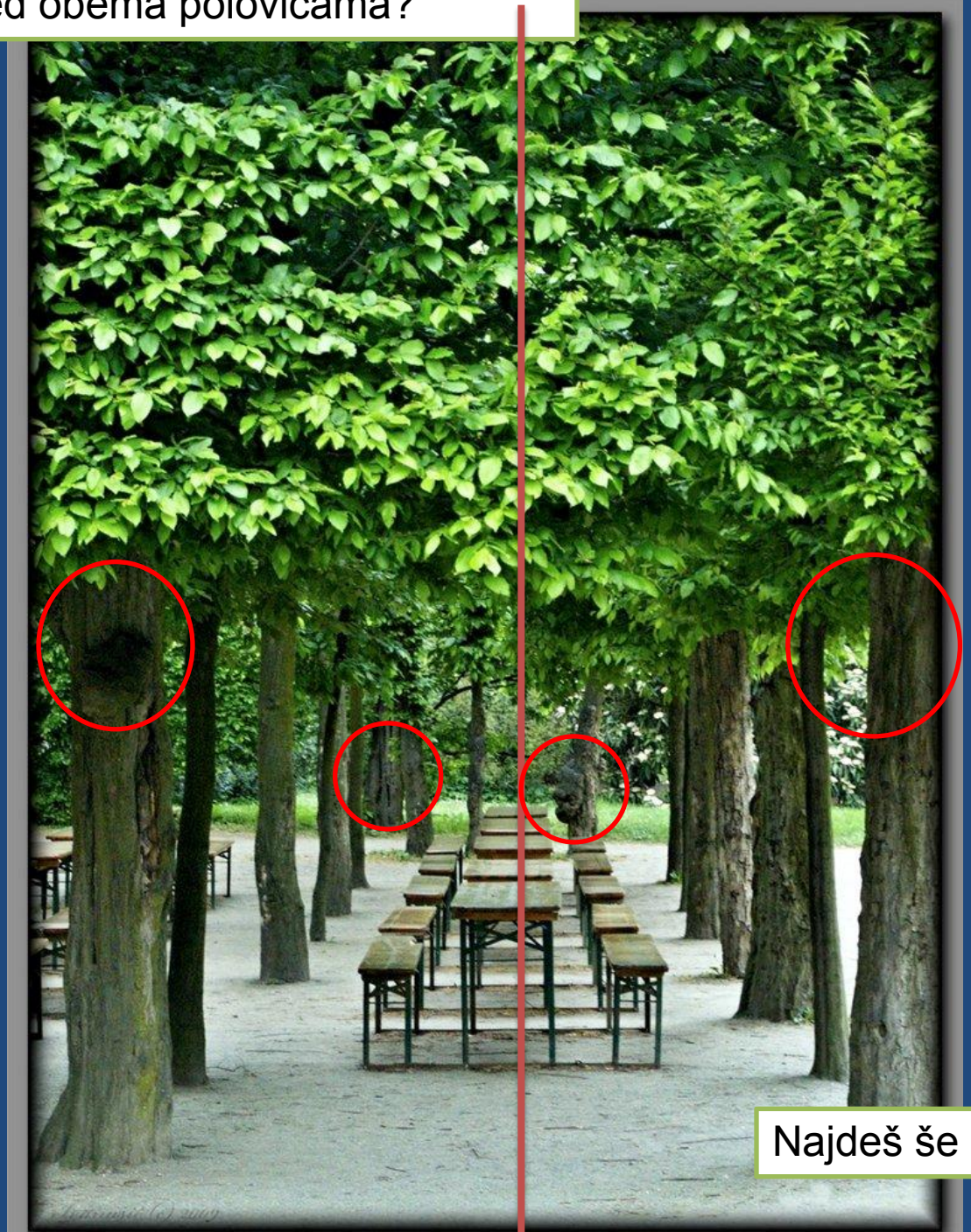

Najdeš razlike med obema polovicama?

Najdeš še kakšno razliko?

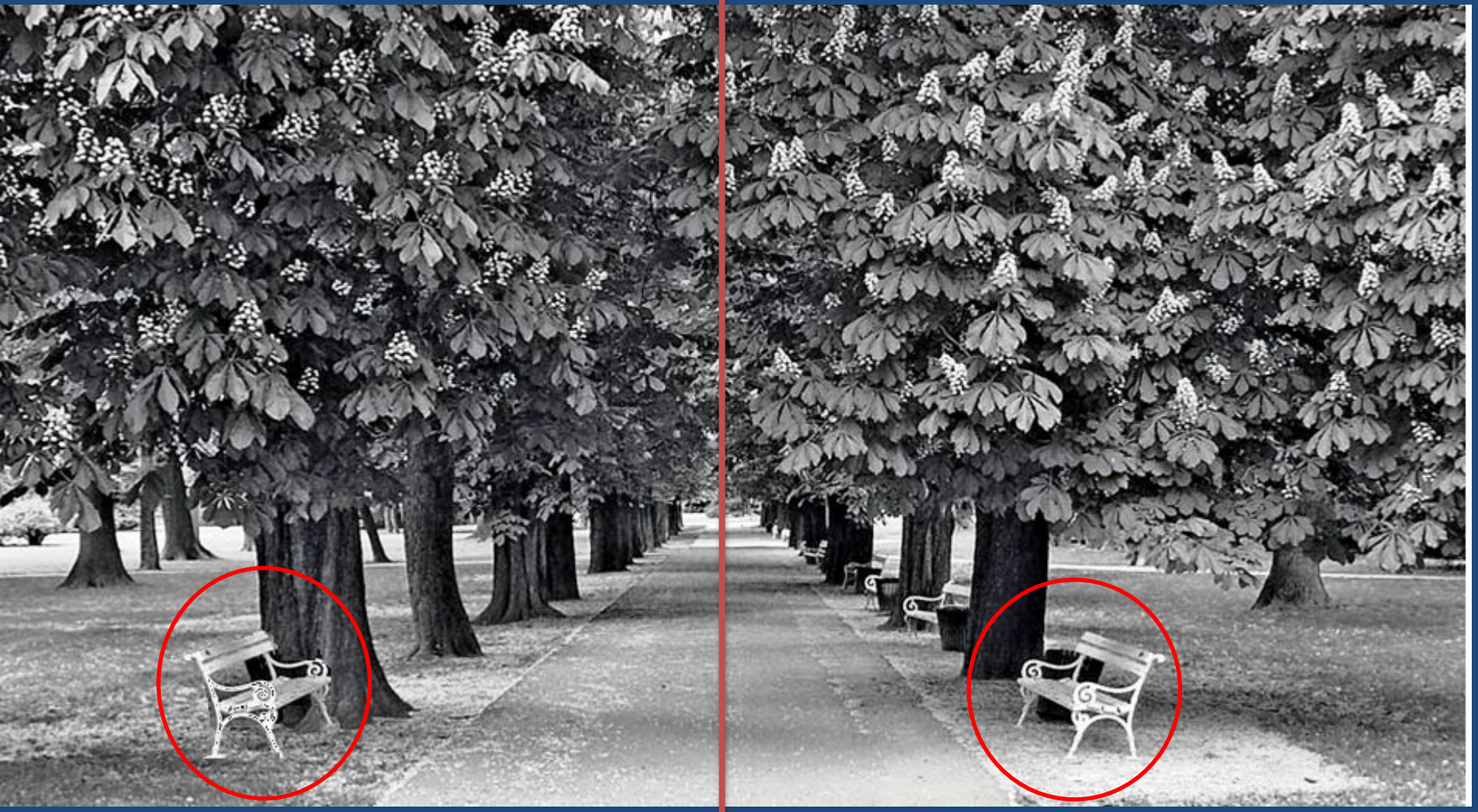

Najdeš razlike med obema polovicama?

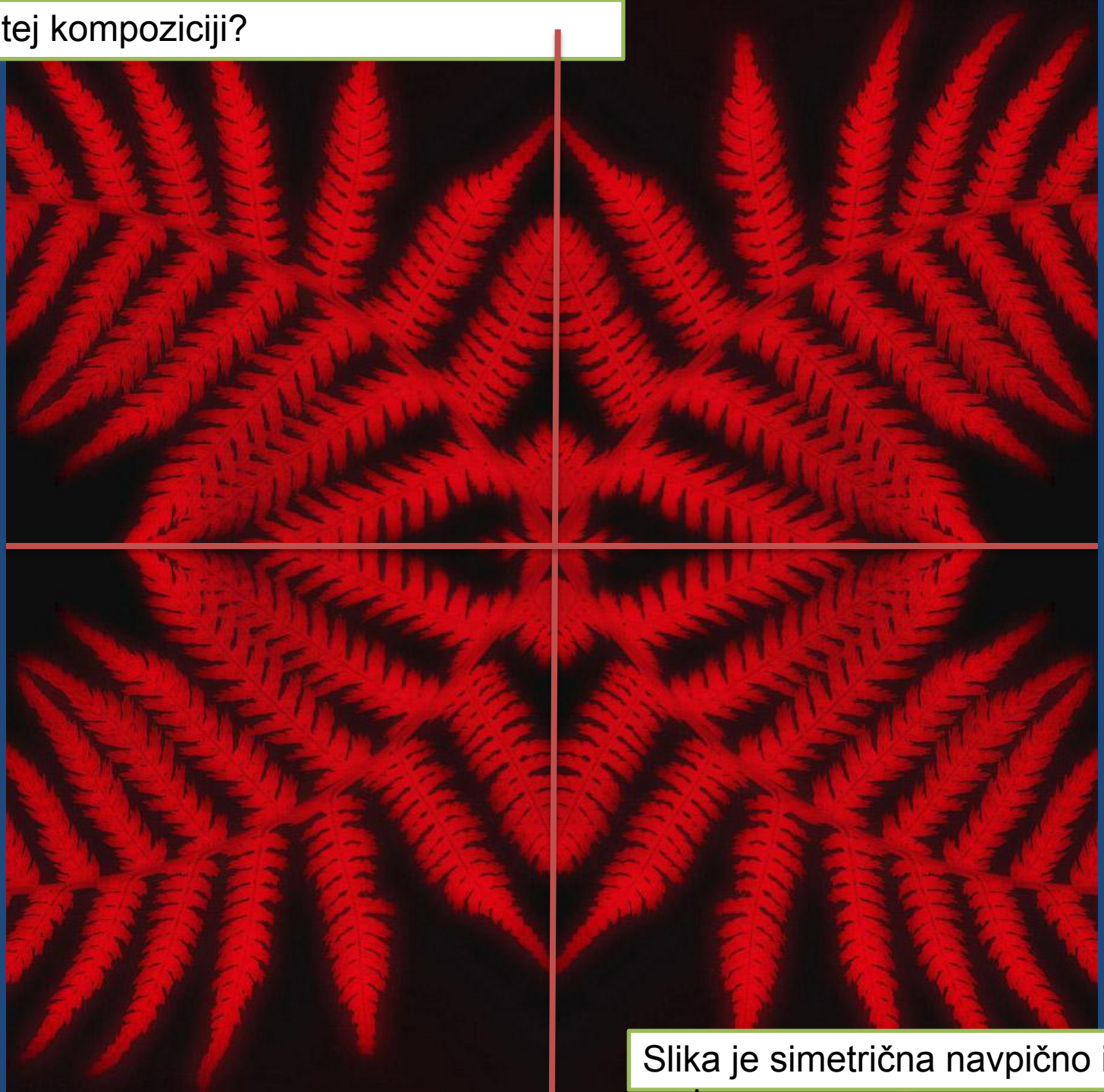

Kaj pa pri tej kompoziciji?

Slika je simetrična navpično in

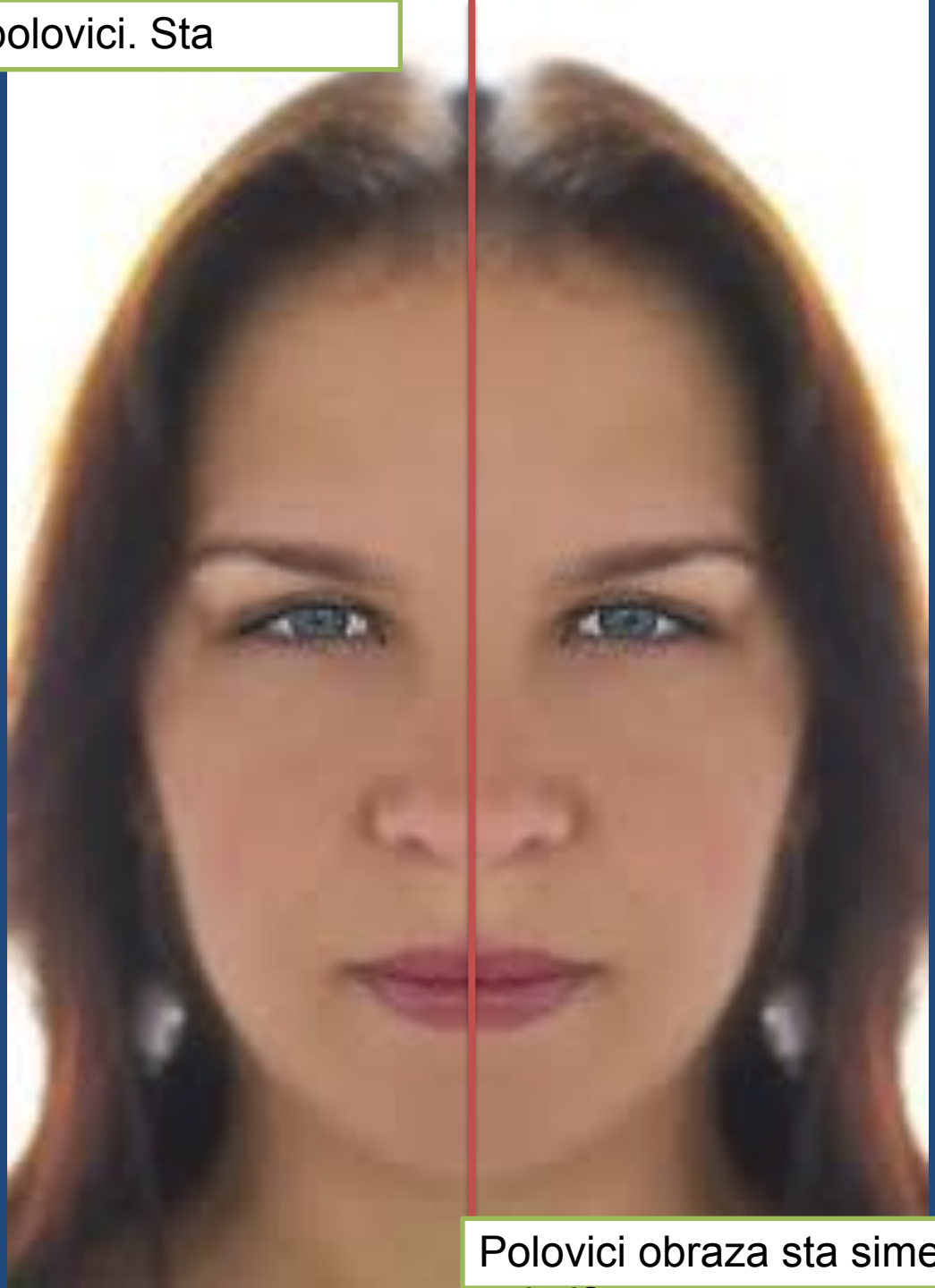

Dobro si oglej obe polovici. Sta simetrični?

Polovici obraza sta simetrični. Morda veš

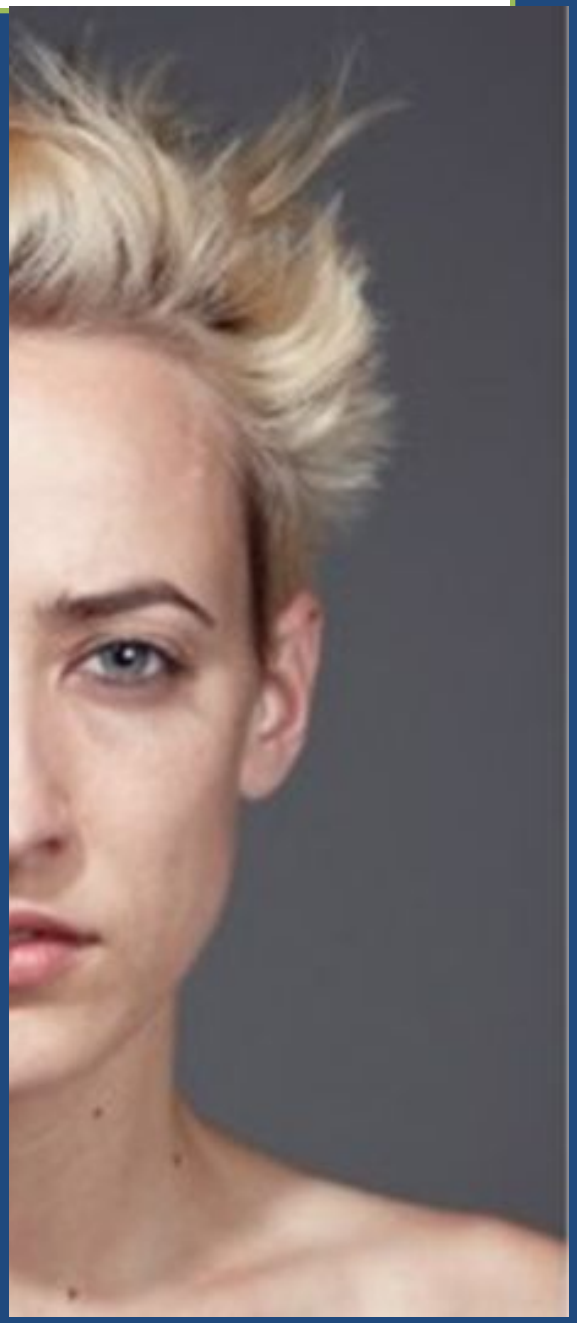

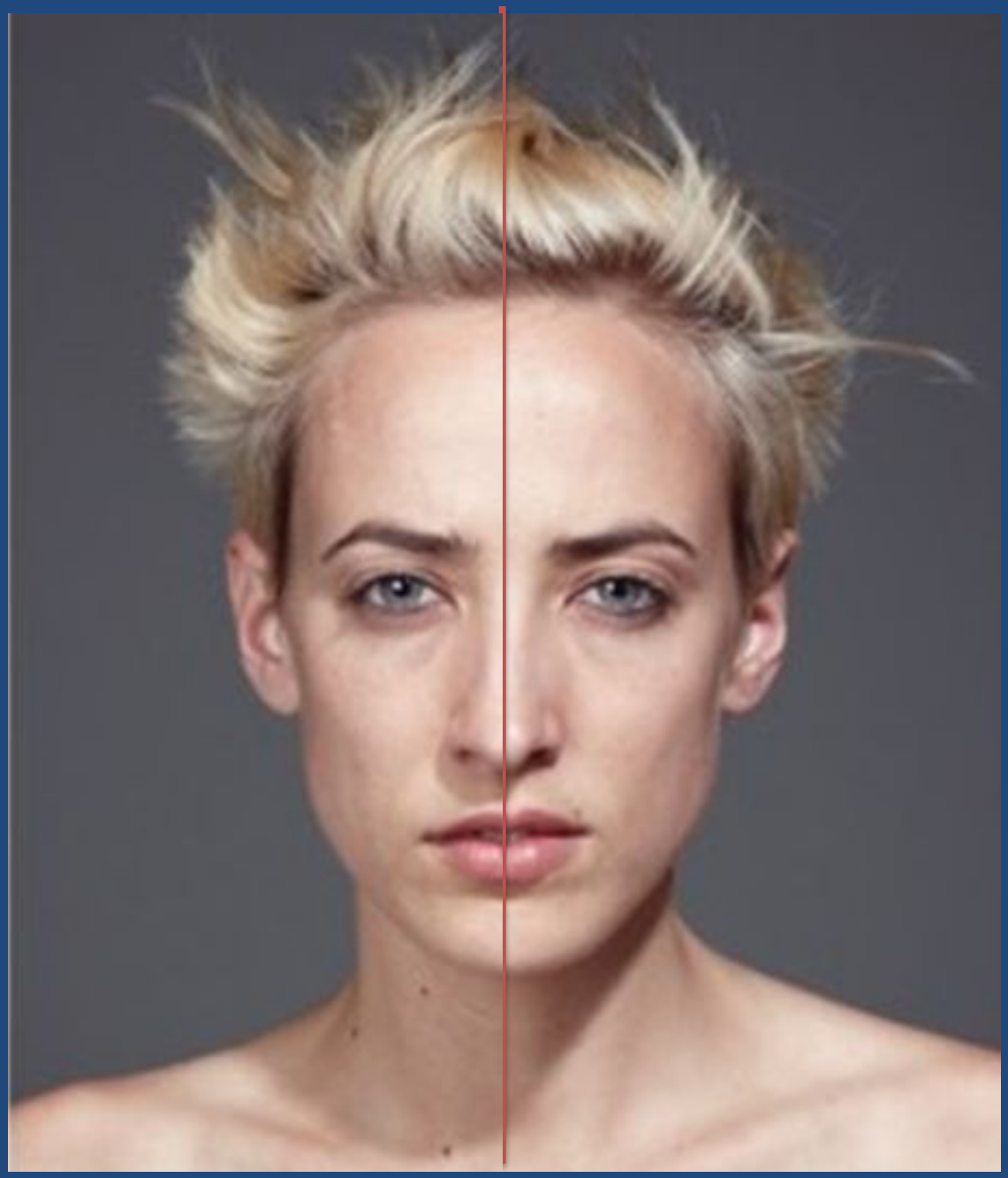

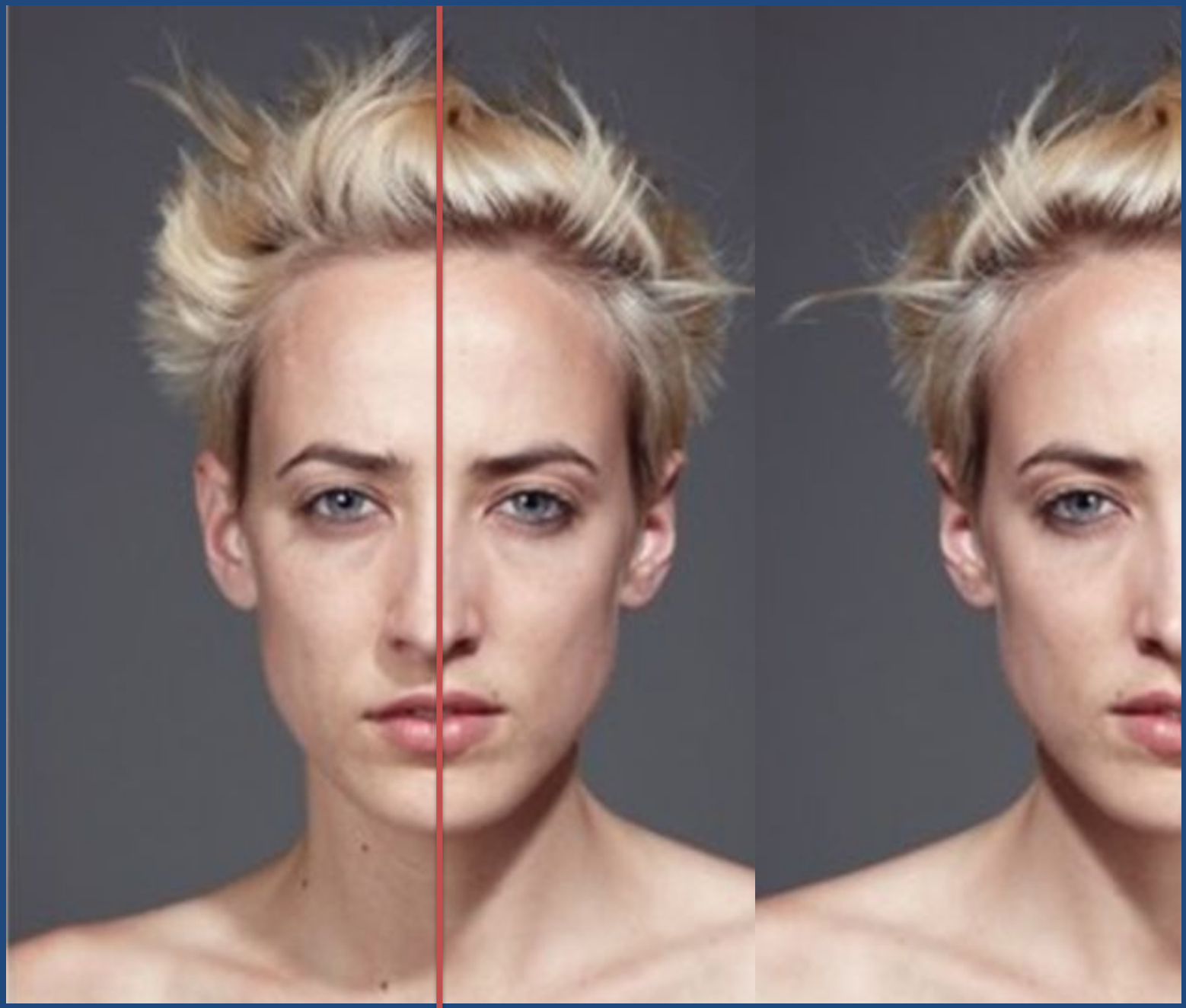

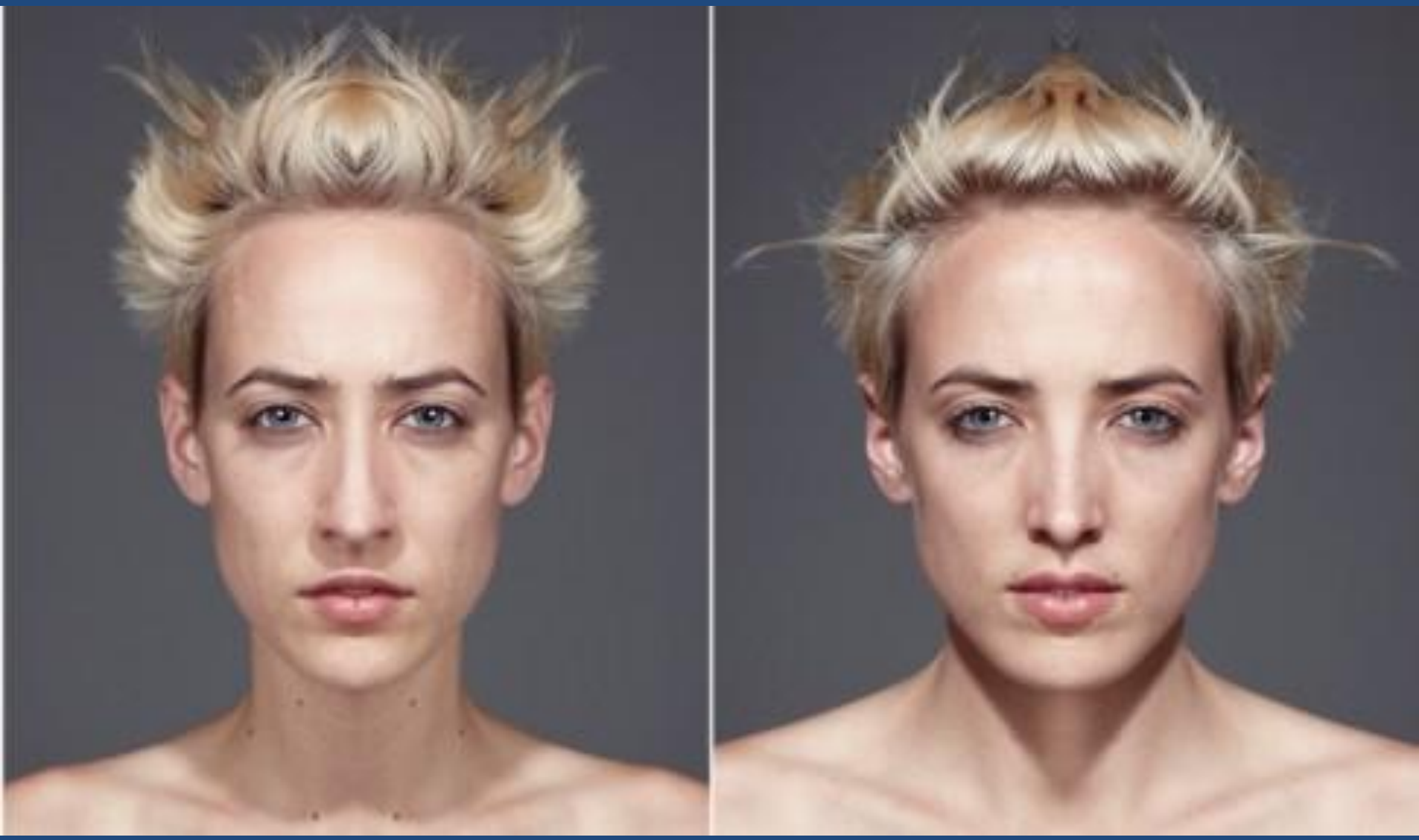

Je obraz simetričen?

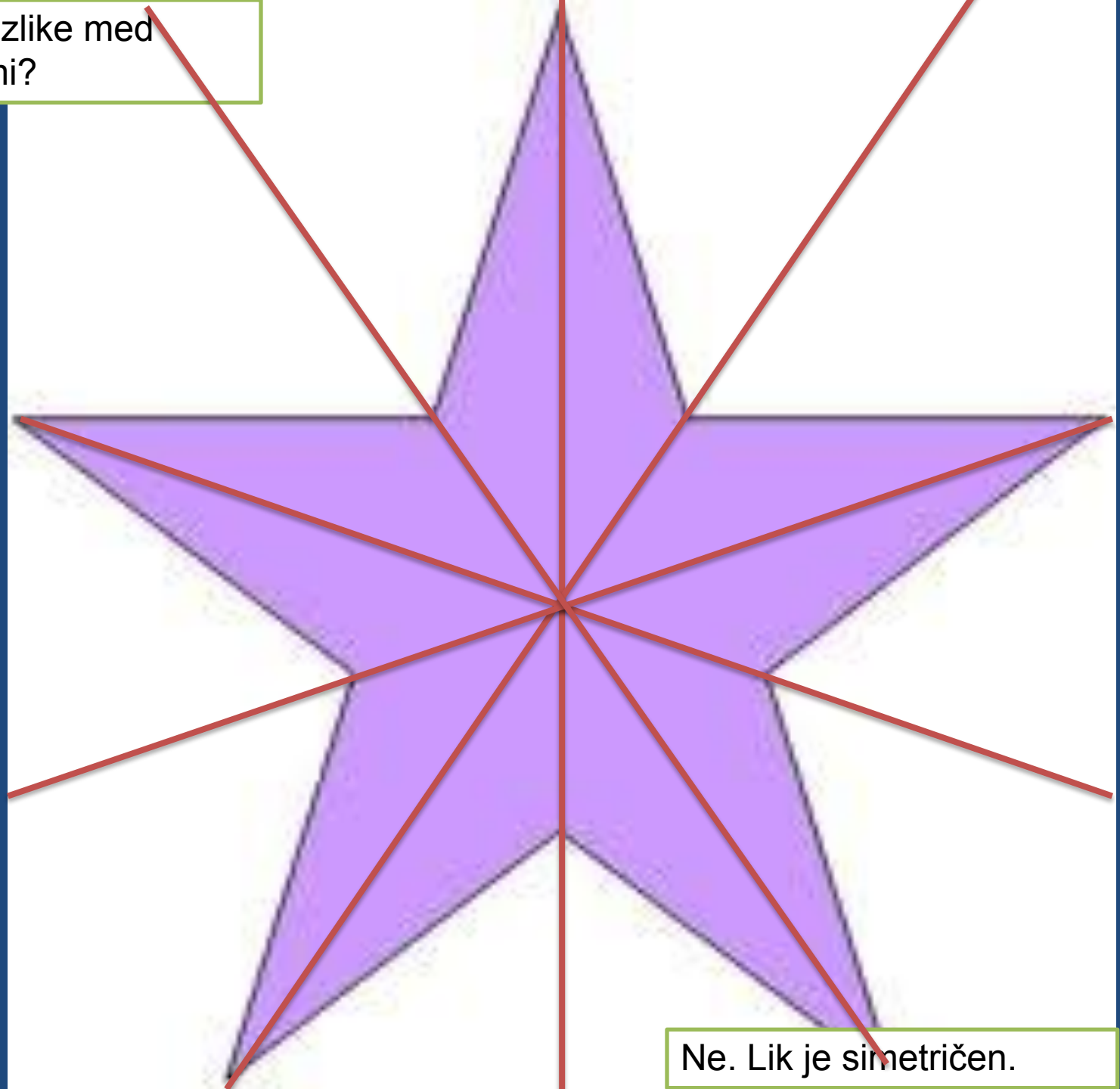

Najdeš razlike med polovicami?

Ne. Lik je simetričen.

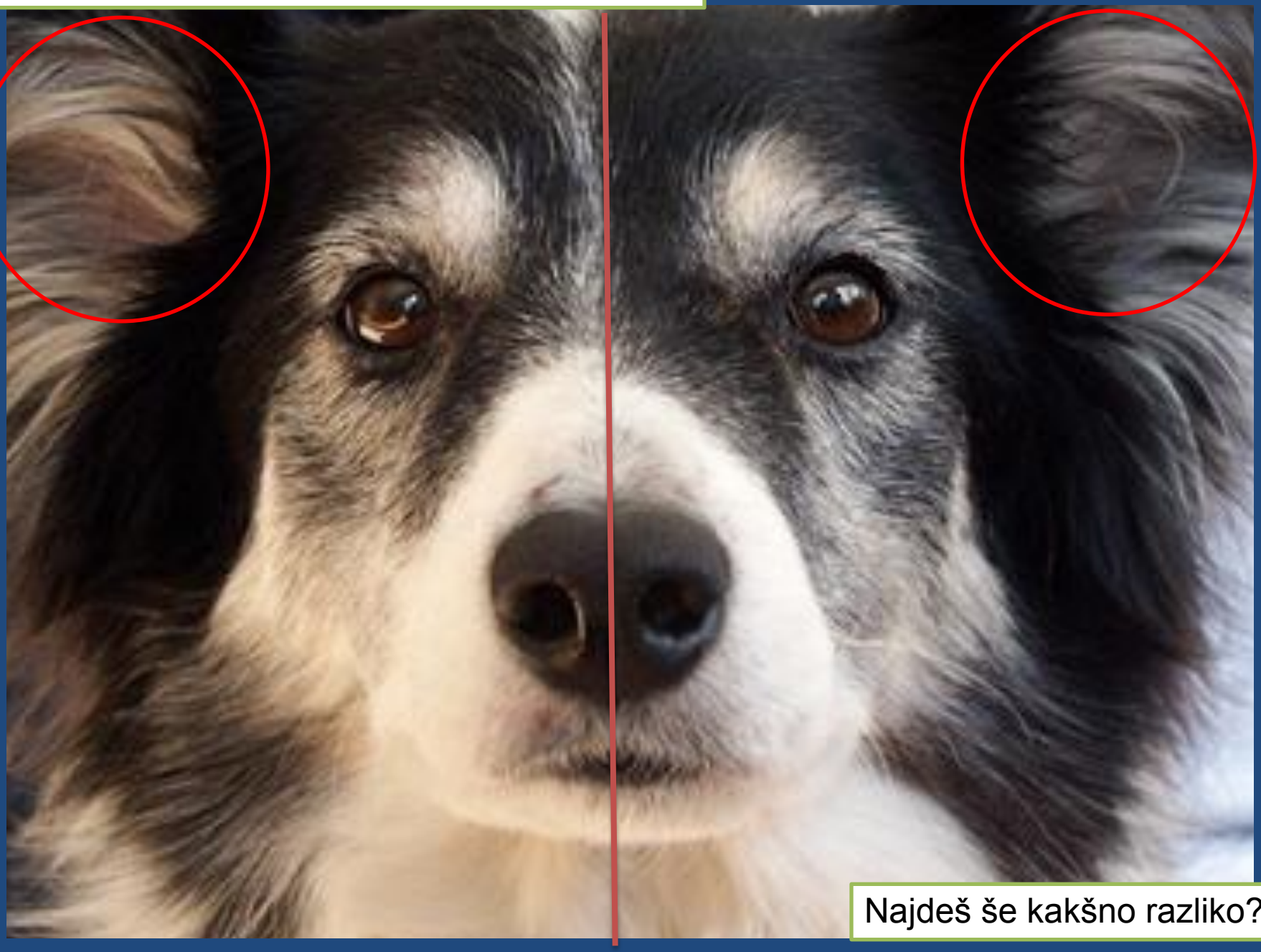

Najdeš razlike med obema polovicama?

Najdeš še kakšno razliko?

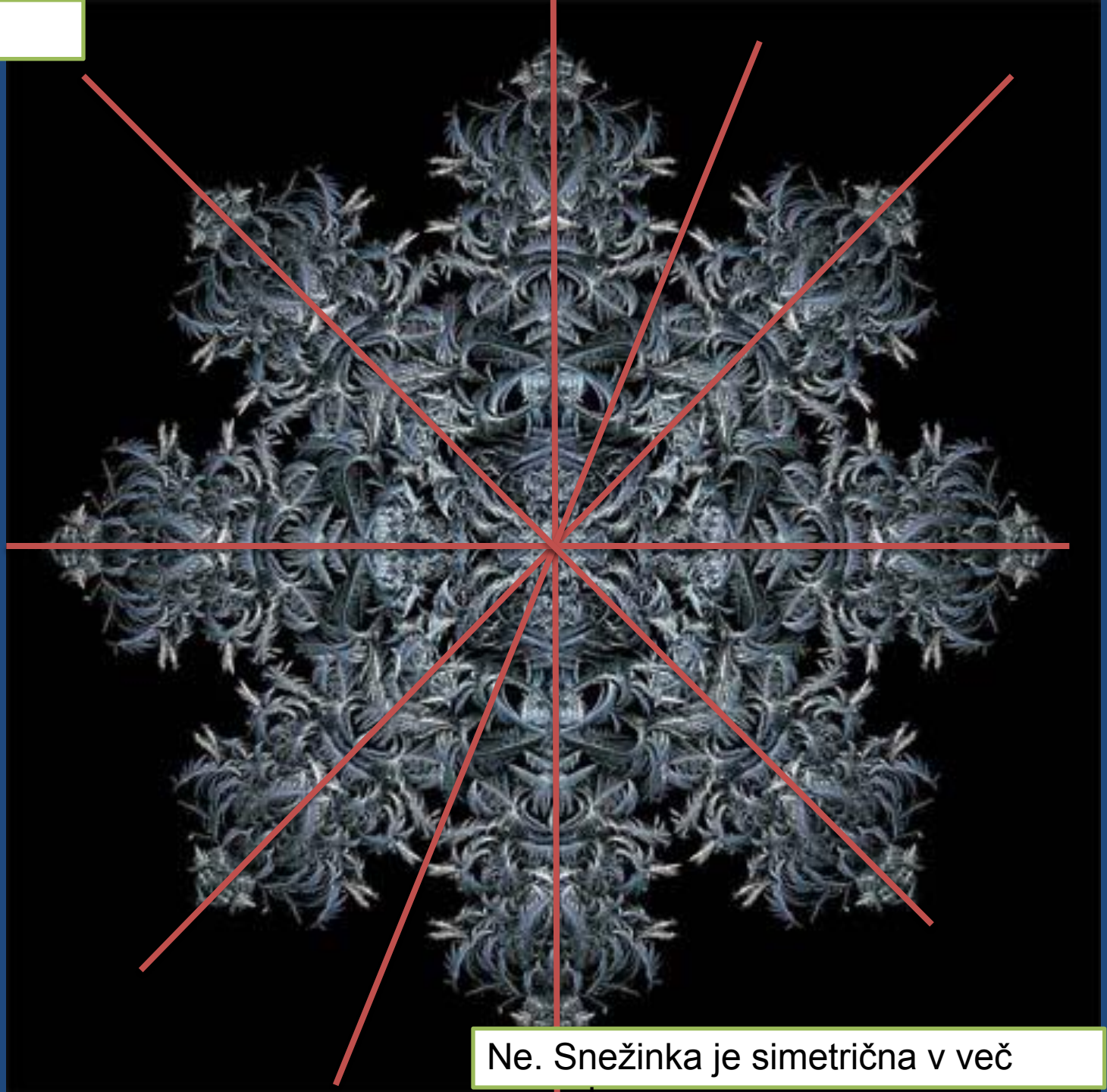

Najdeš razlike?

Ne. Snežinka je simetrična v več

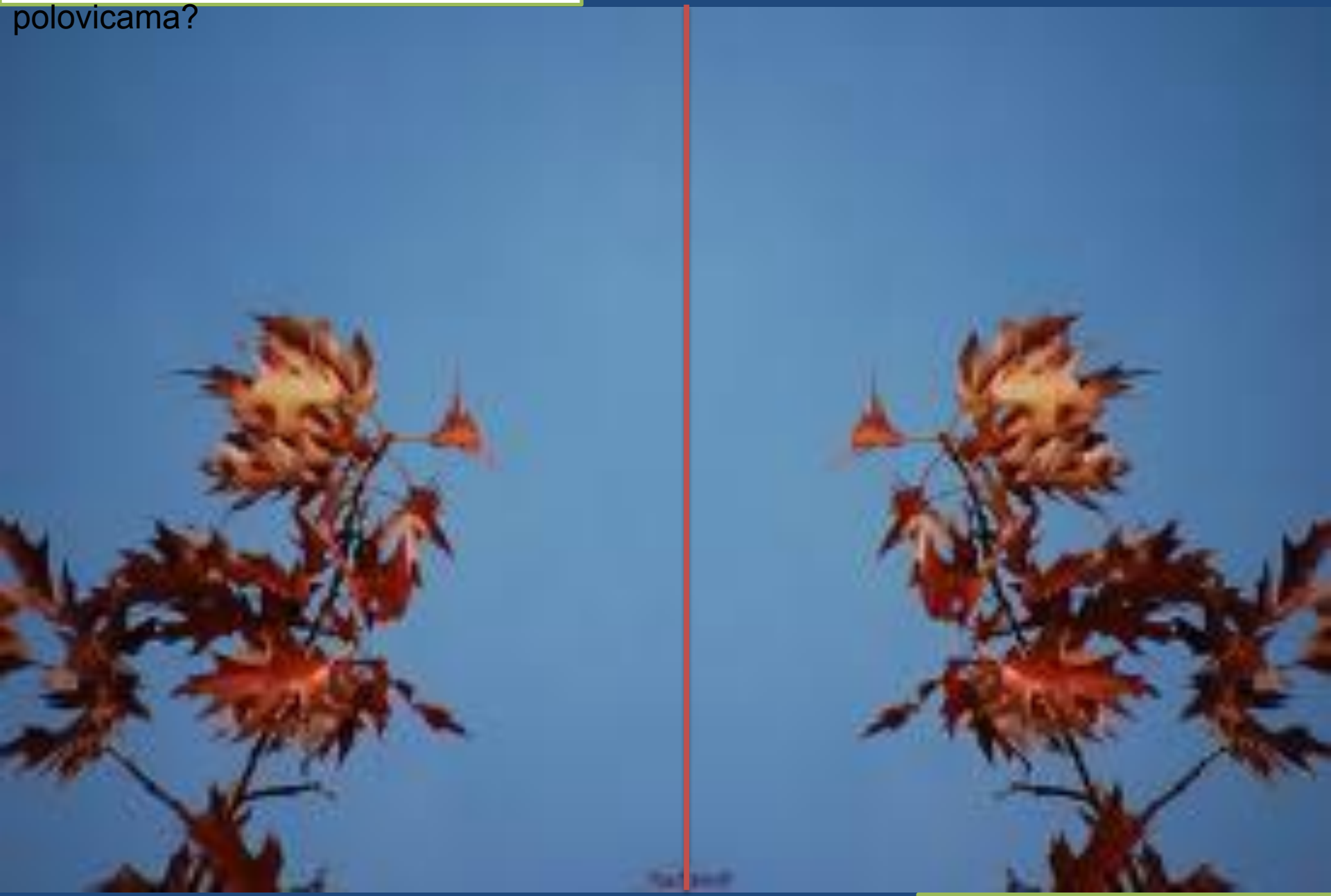

Najdeš razlike med obema polovicama?

Ne. Slika je simetrična.

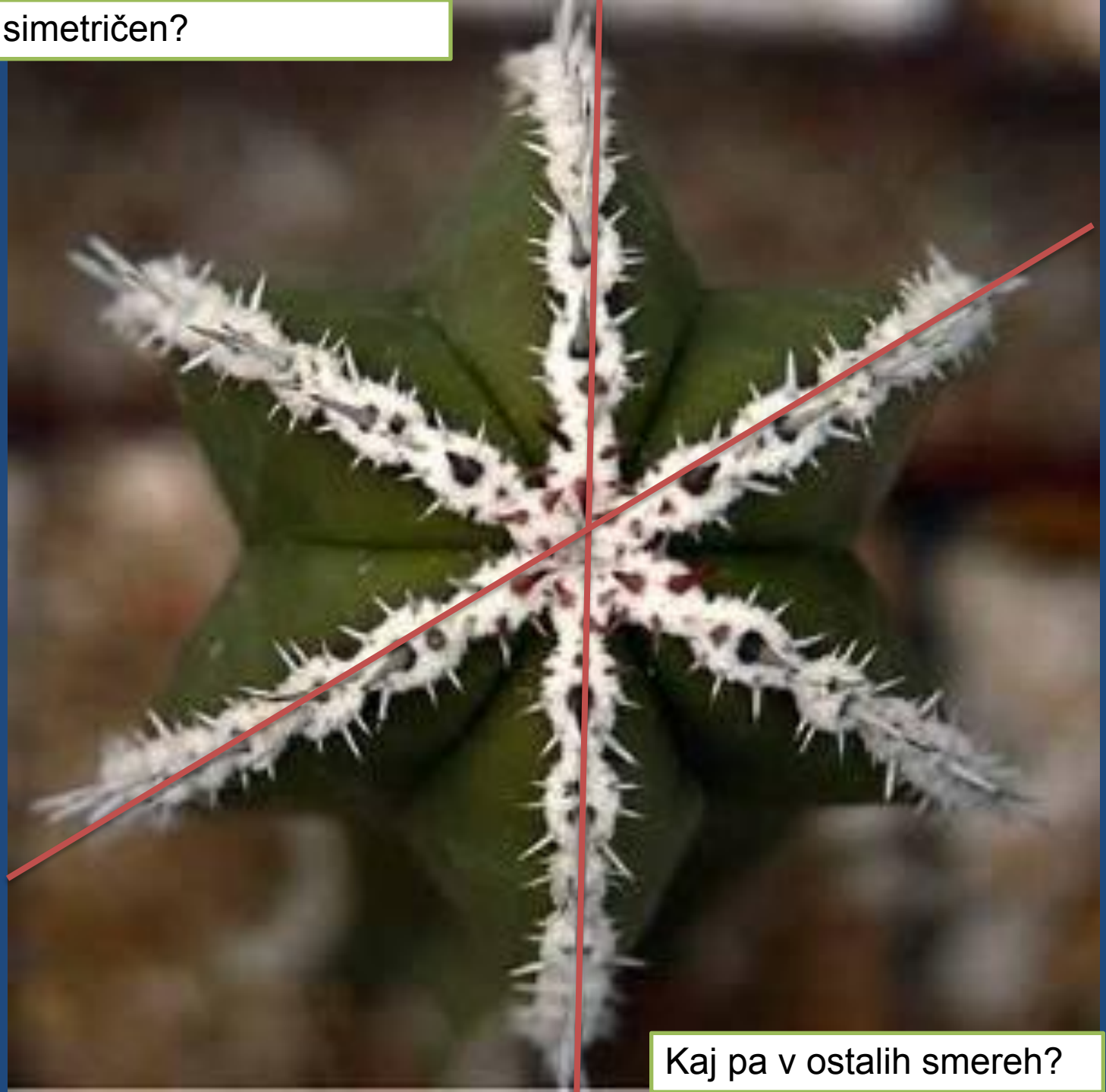

Je kaktus simetričen?

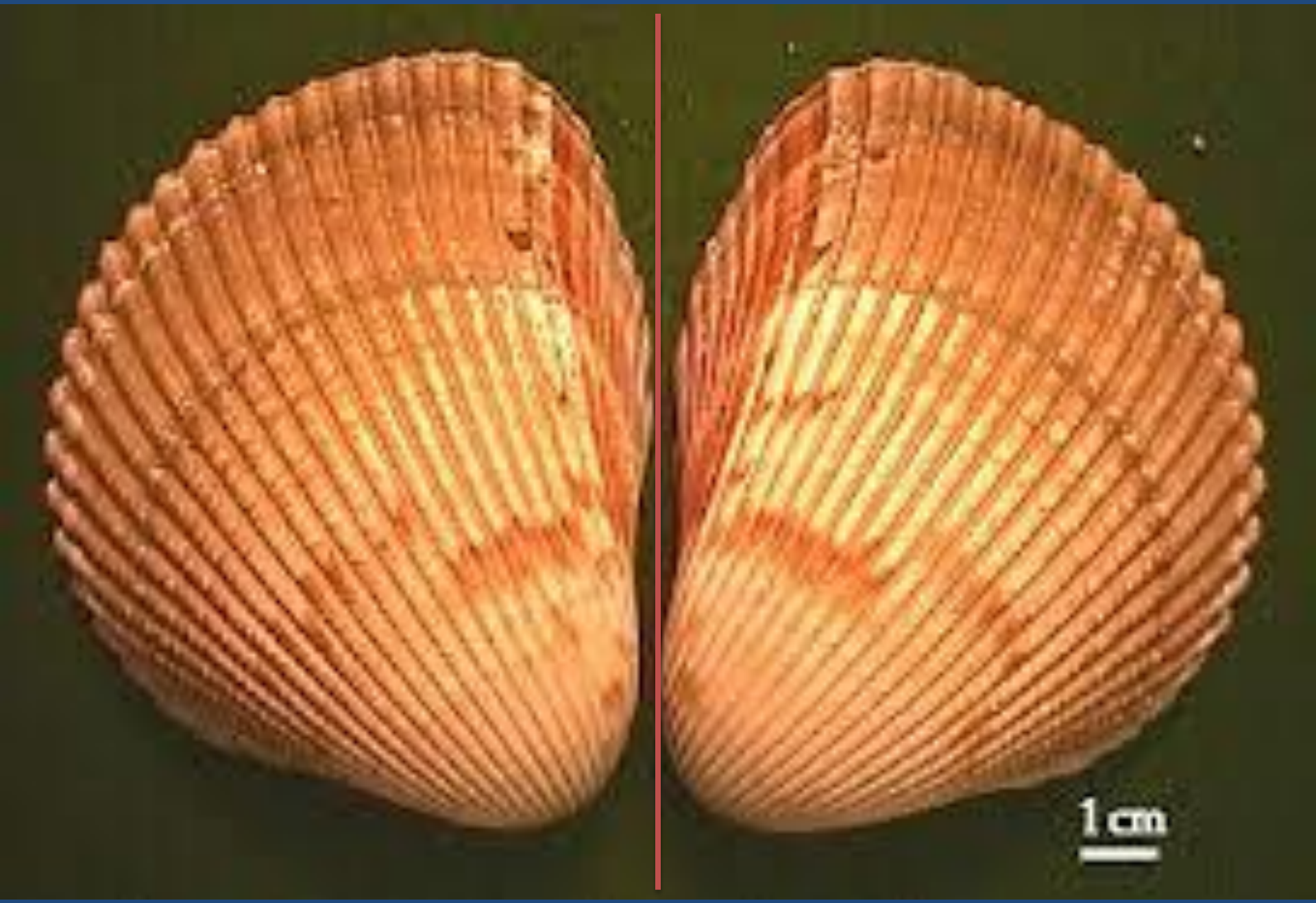

Kaj pa v ostalih smereh?

1 cm

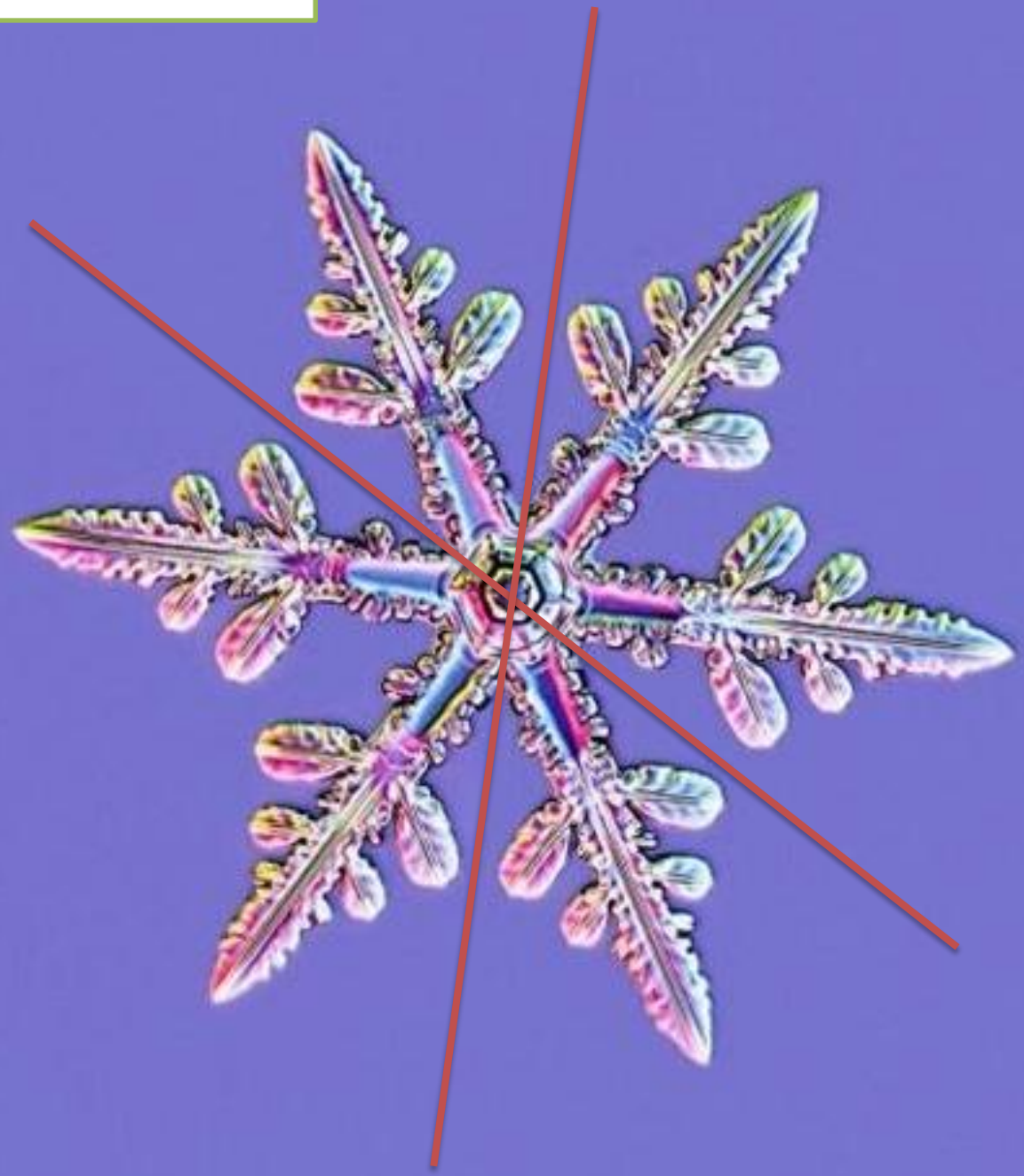

Je snežinka simetrična?

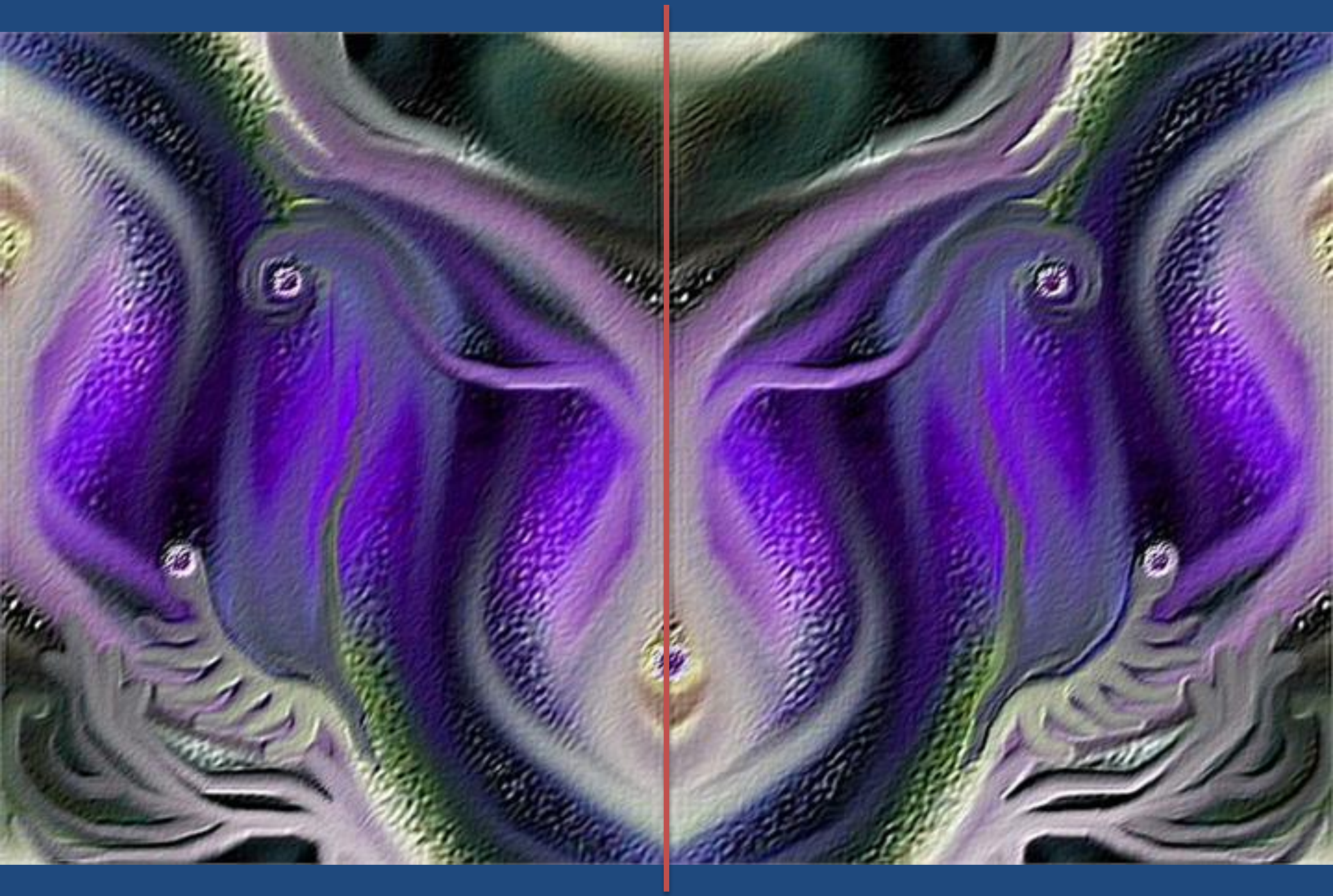

Zakaj ne?

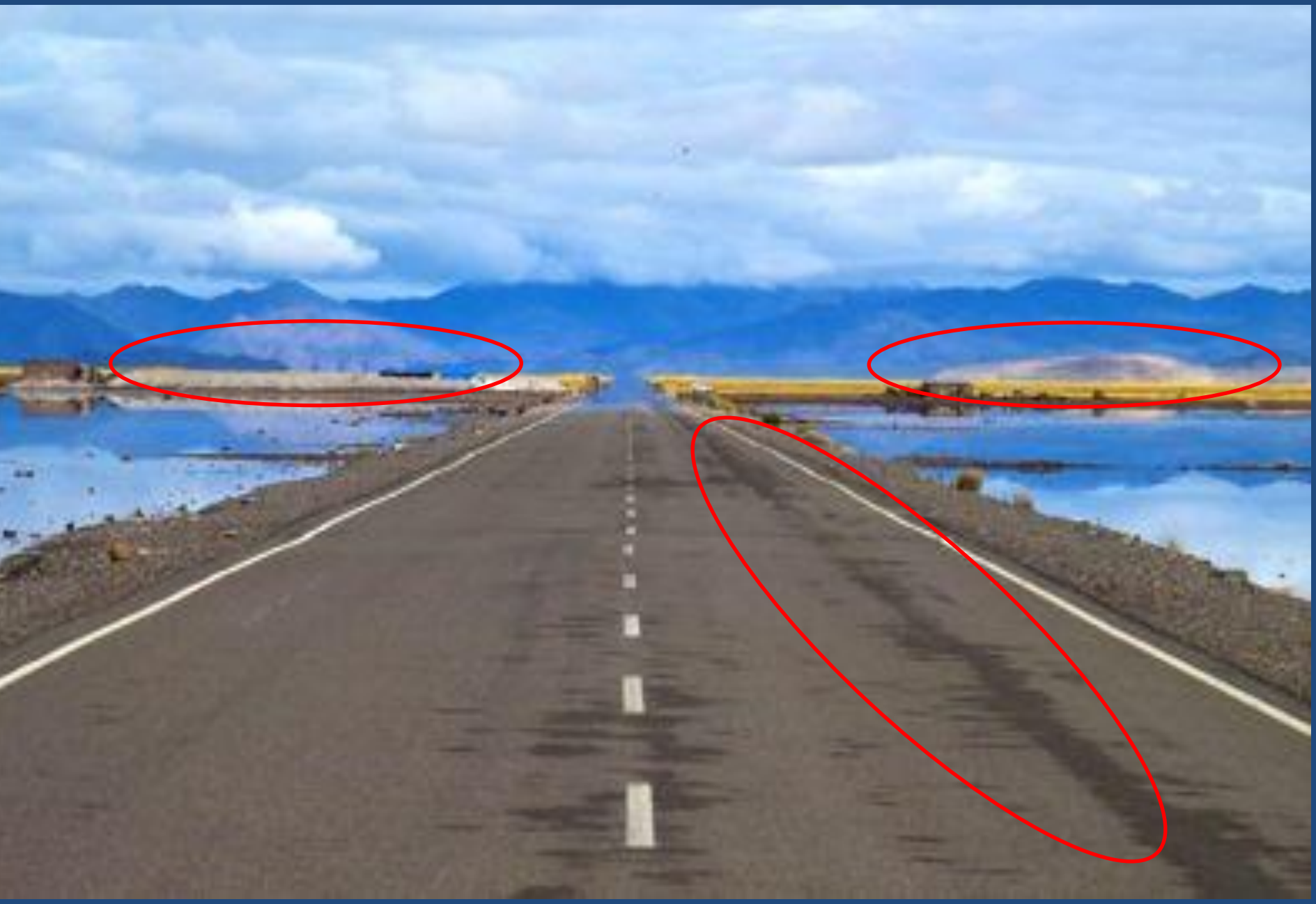

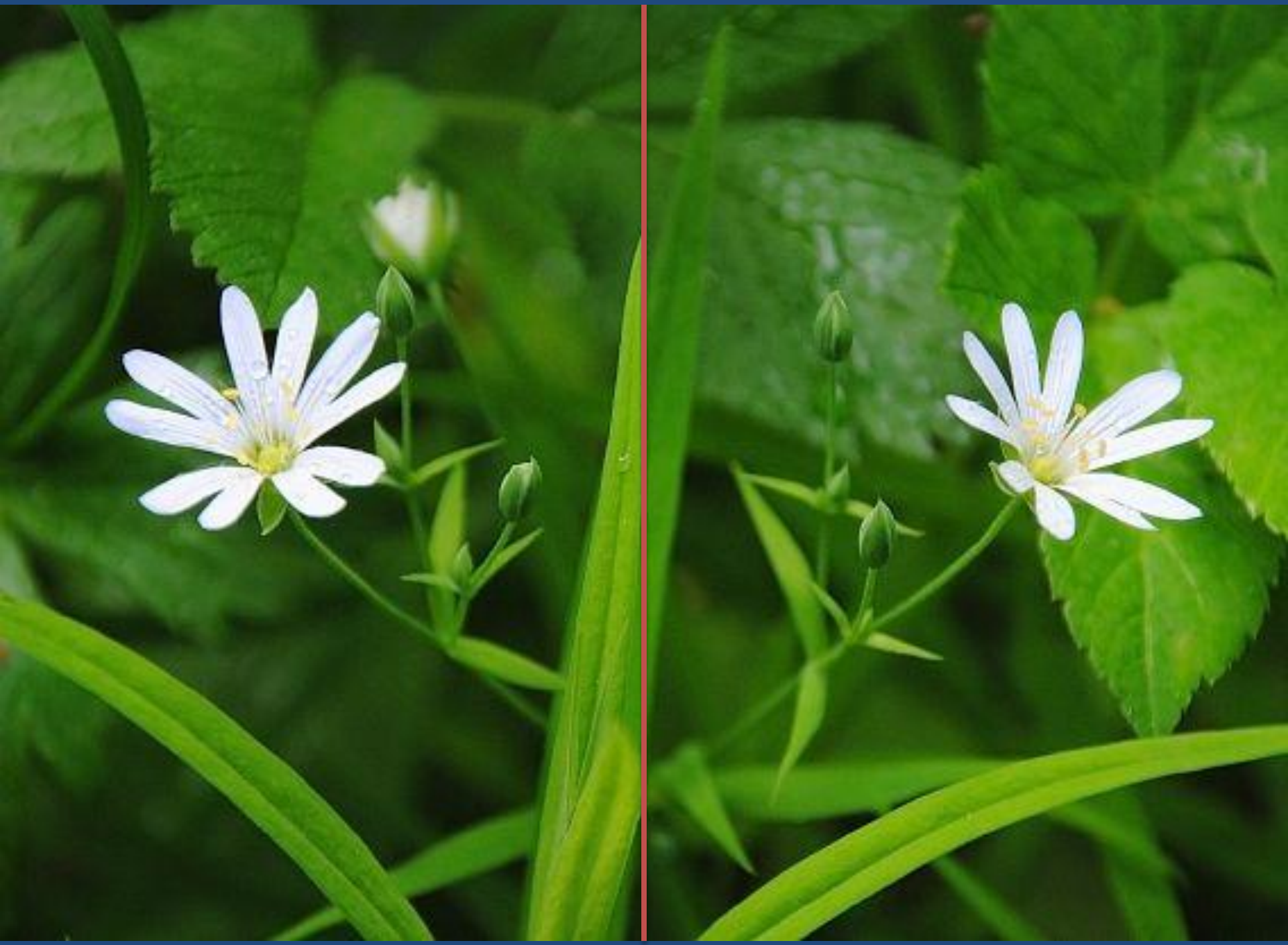

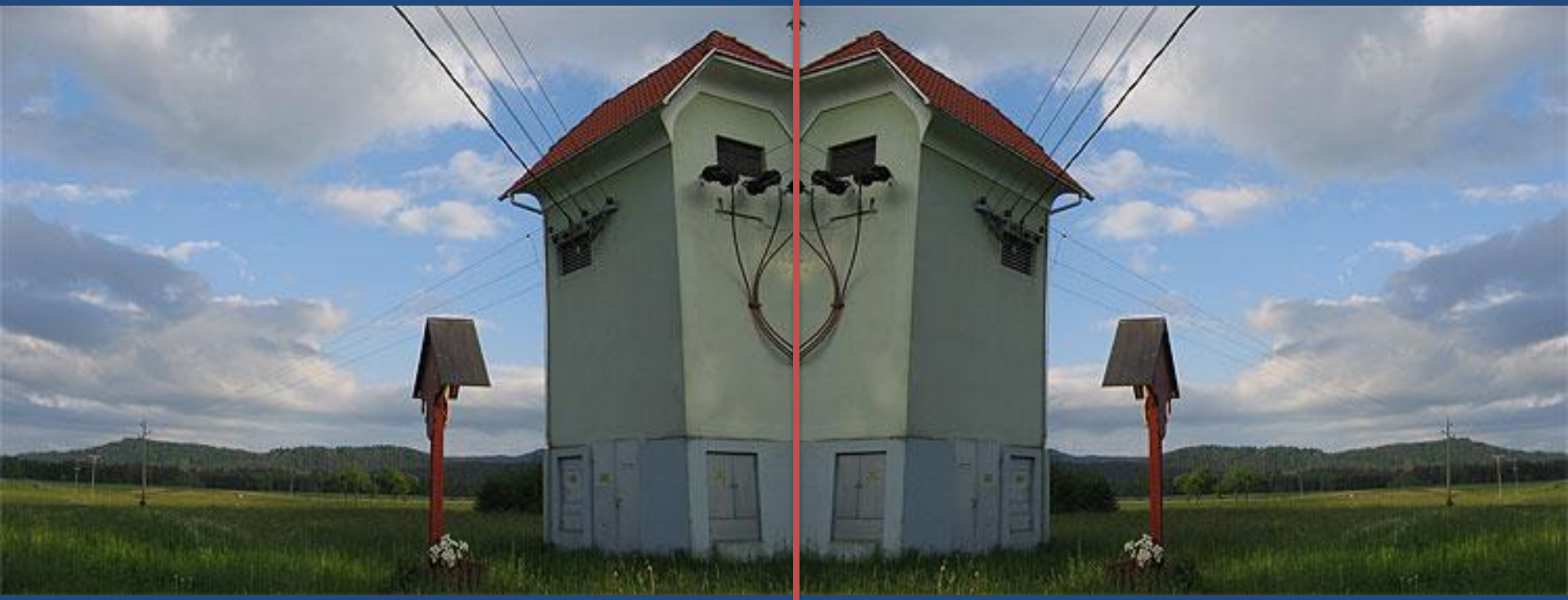

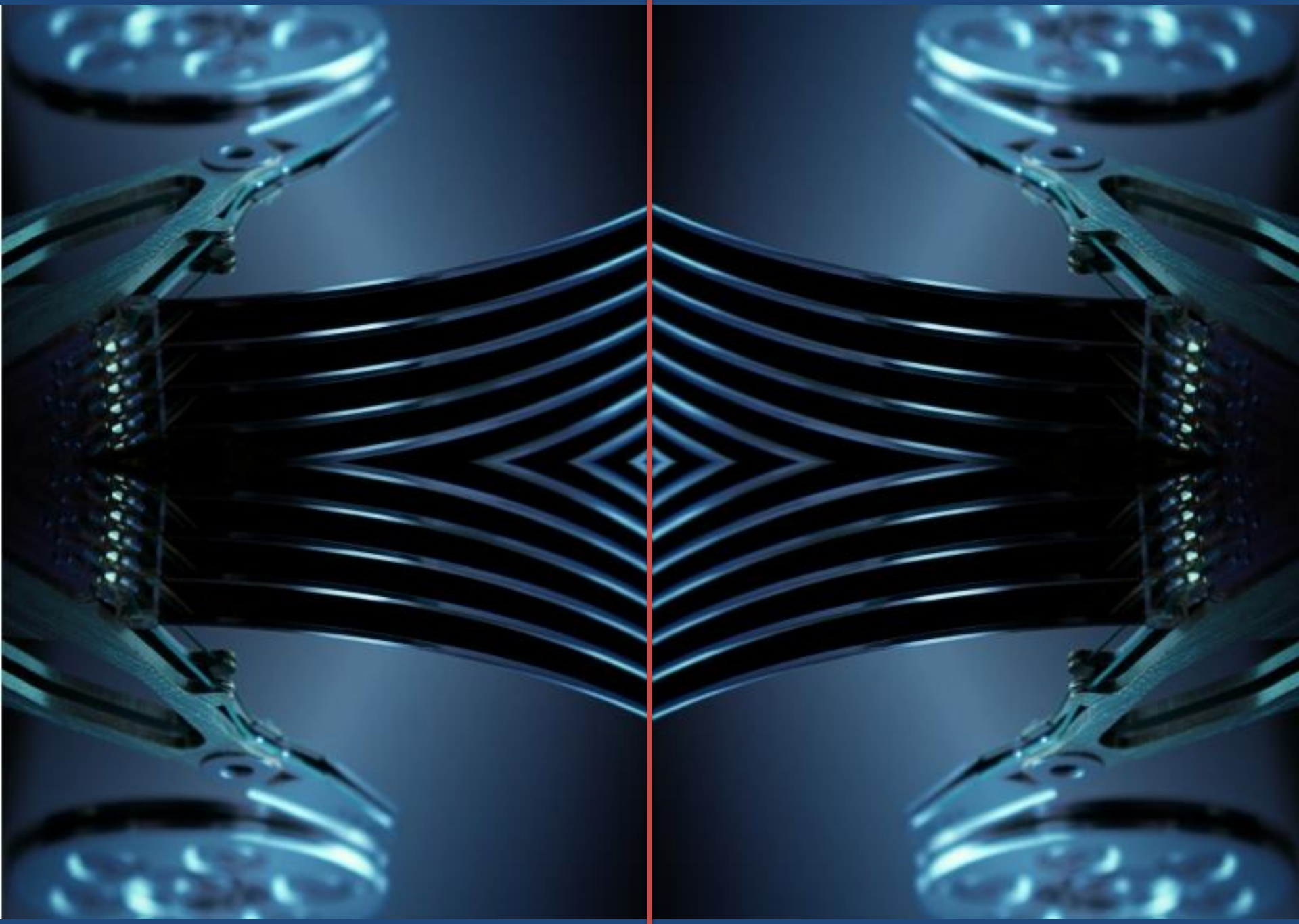

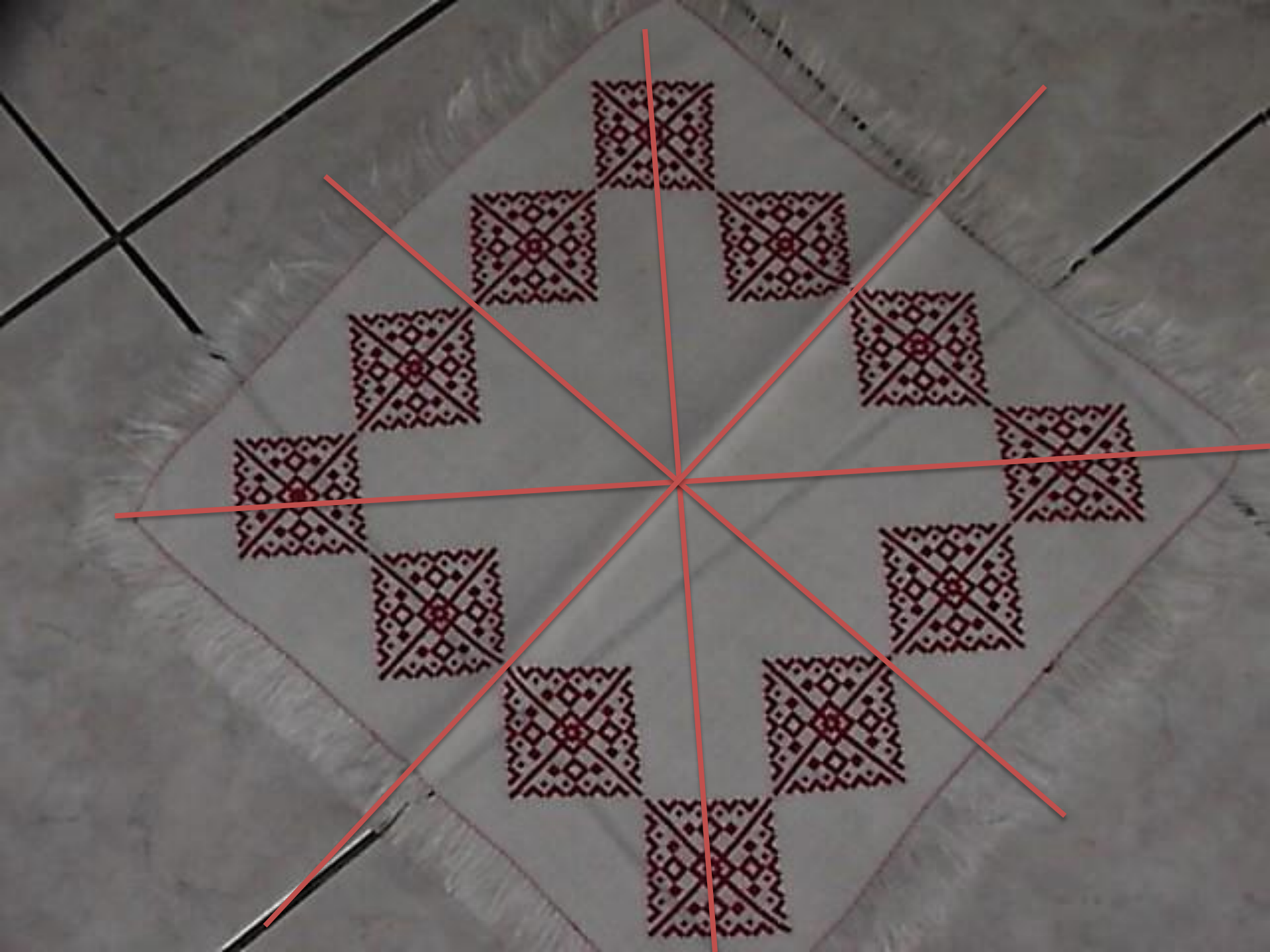

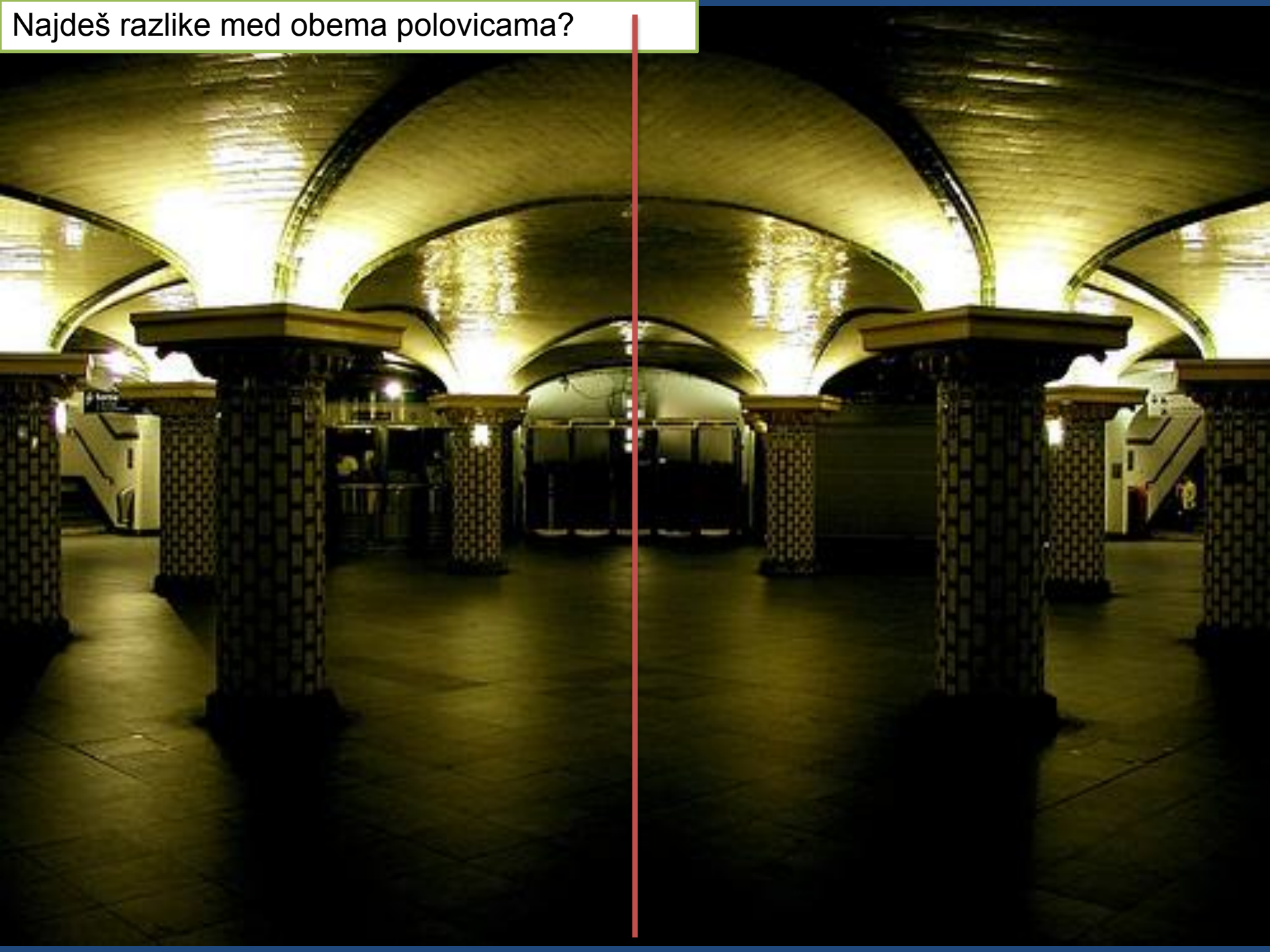

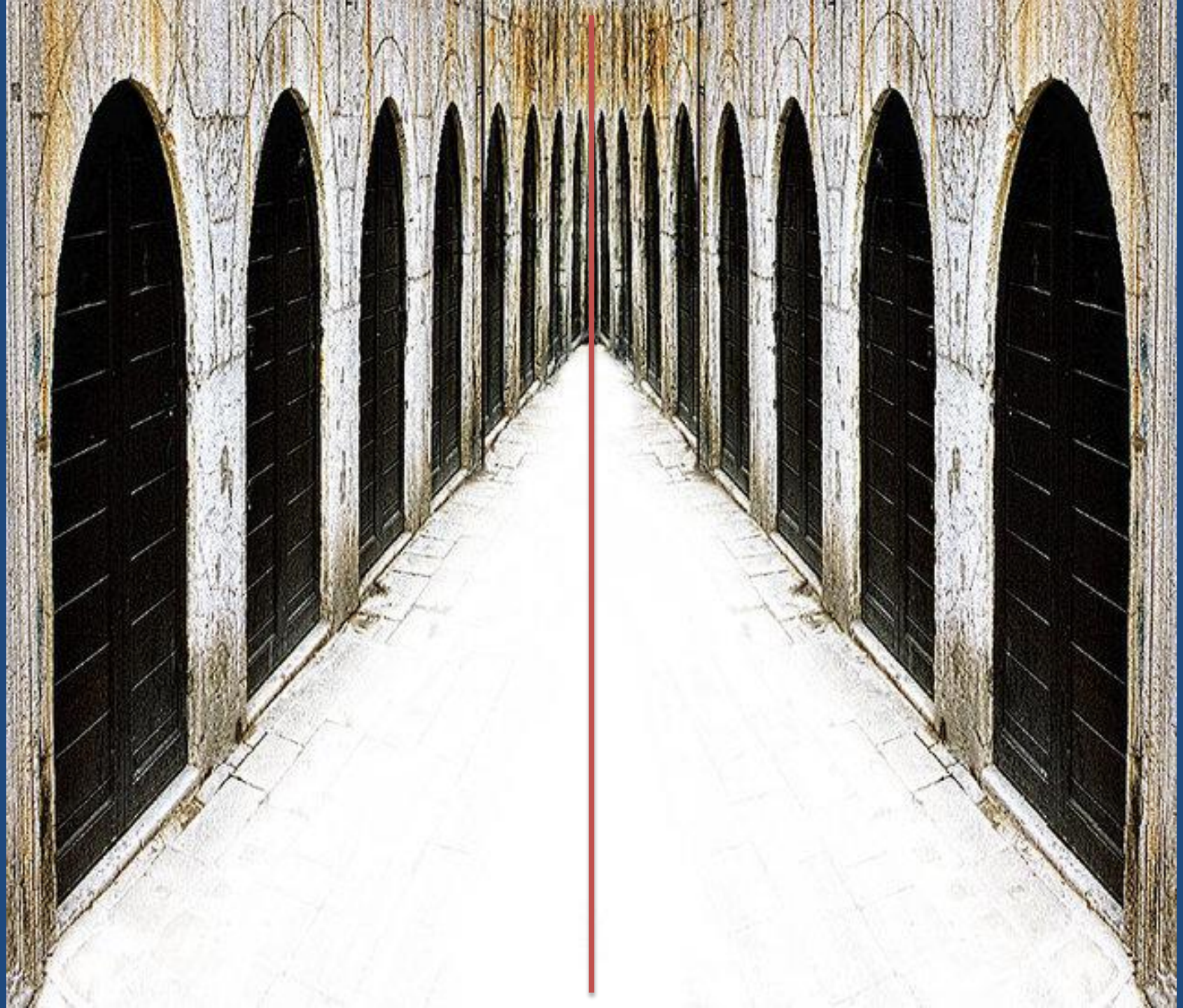

Najdeš razlike med obema polovicama?

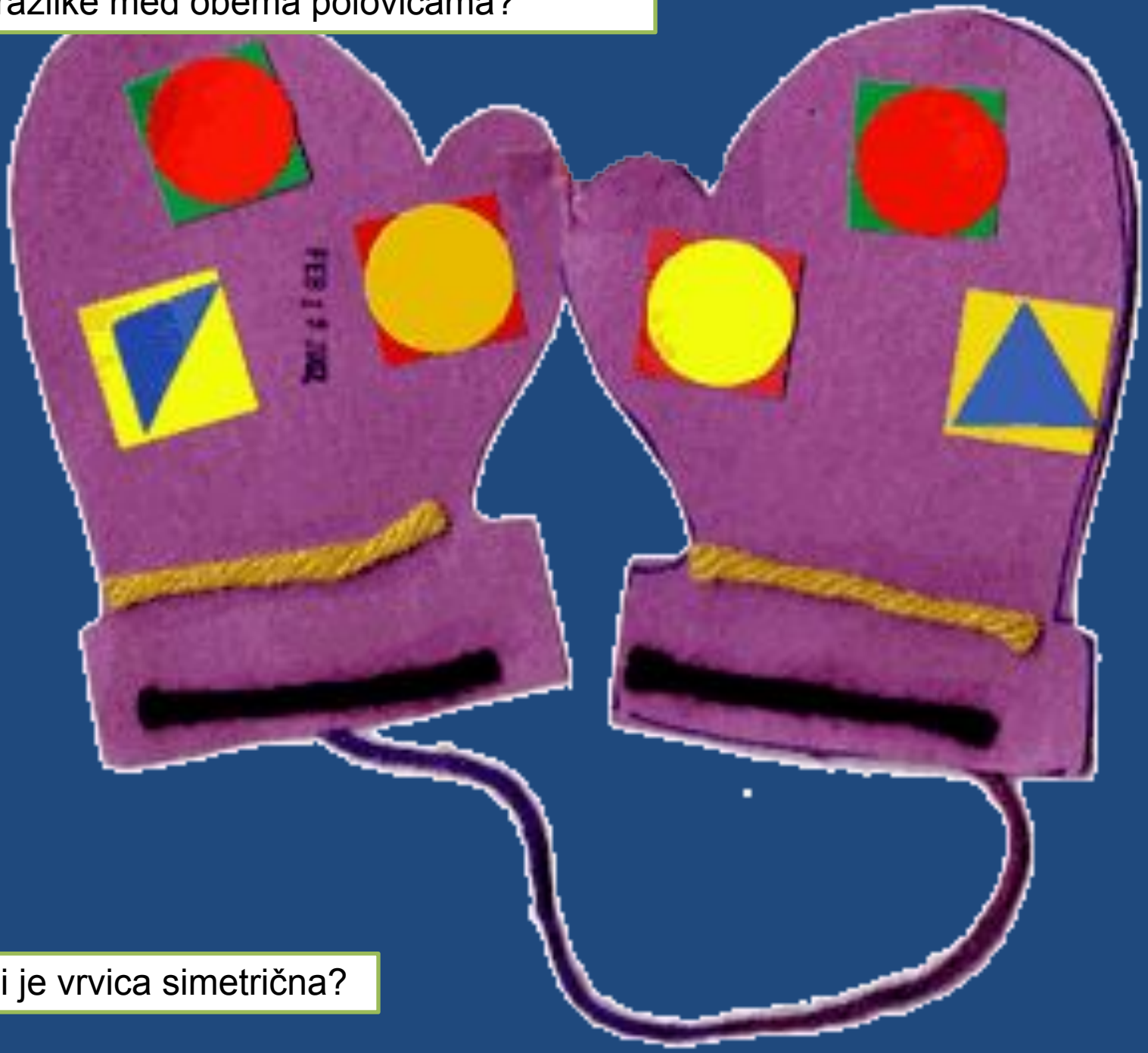

Najdeš razlike med obema polovicama?

Ali je vrvica simetrična?